MATEMÁTICAS DE CERCA

Geometría

Paradoja de W. Hooper

Las líneas de W. Hooper

Une las dos piezas de este puzzle y cuenta las líneas paralelas que aparecen.

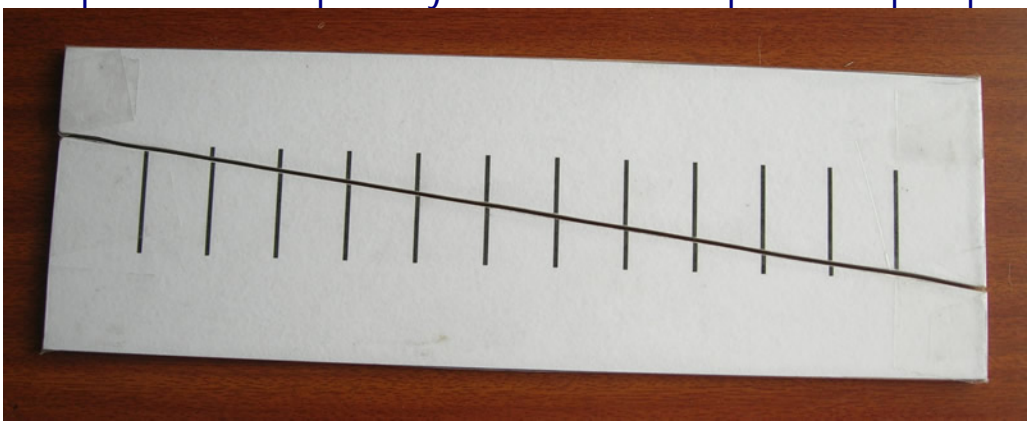

Desliza la pieza superior hacia la derecha y cuenta las líneas paralelas.

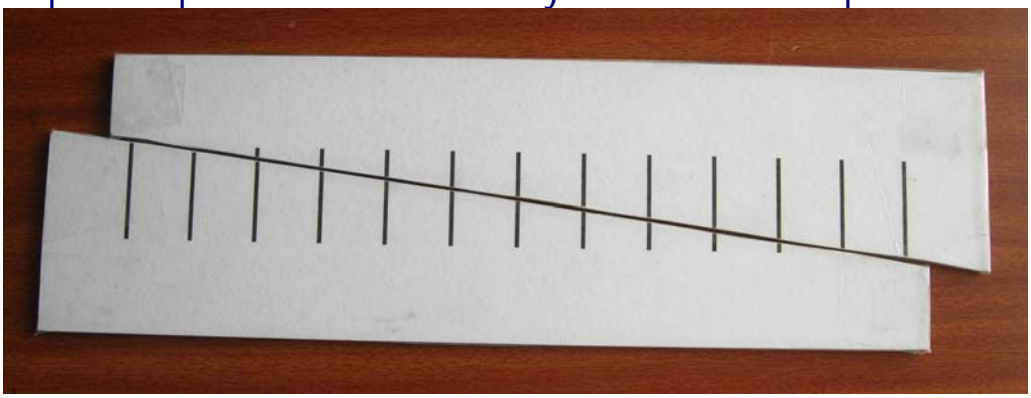

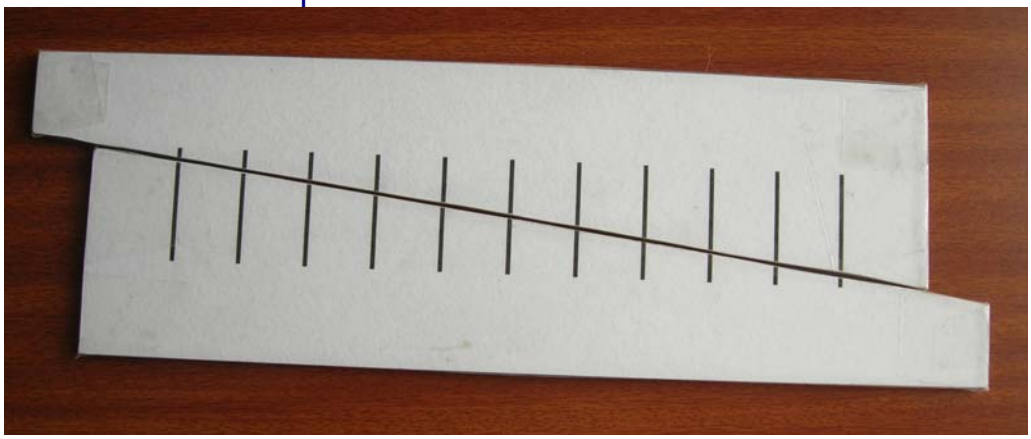

Parte de nuevo de la posición inicial, desliza la pieza superior hacia la izquierda y cuenta ahora las líneas paralelas.

¿Qué ha ocurrido?

137
2011

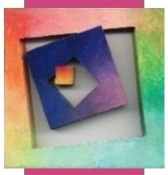

Ningún día sin leer

Ningún día sin pensar

Grupo Alquerque Sevilla