8. Algemetría

Los números no son más que símbolos de ciertas cantidades. Pues bien, hemos cambiado los números por estas figuras geométricas. Sabiendo que el resultado de las sumas es correcto, ¿cuál es el valor de cada figura?

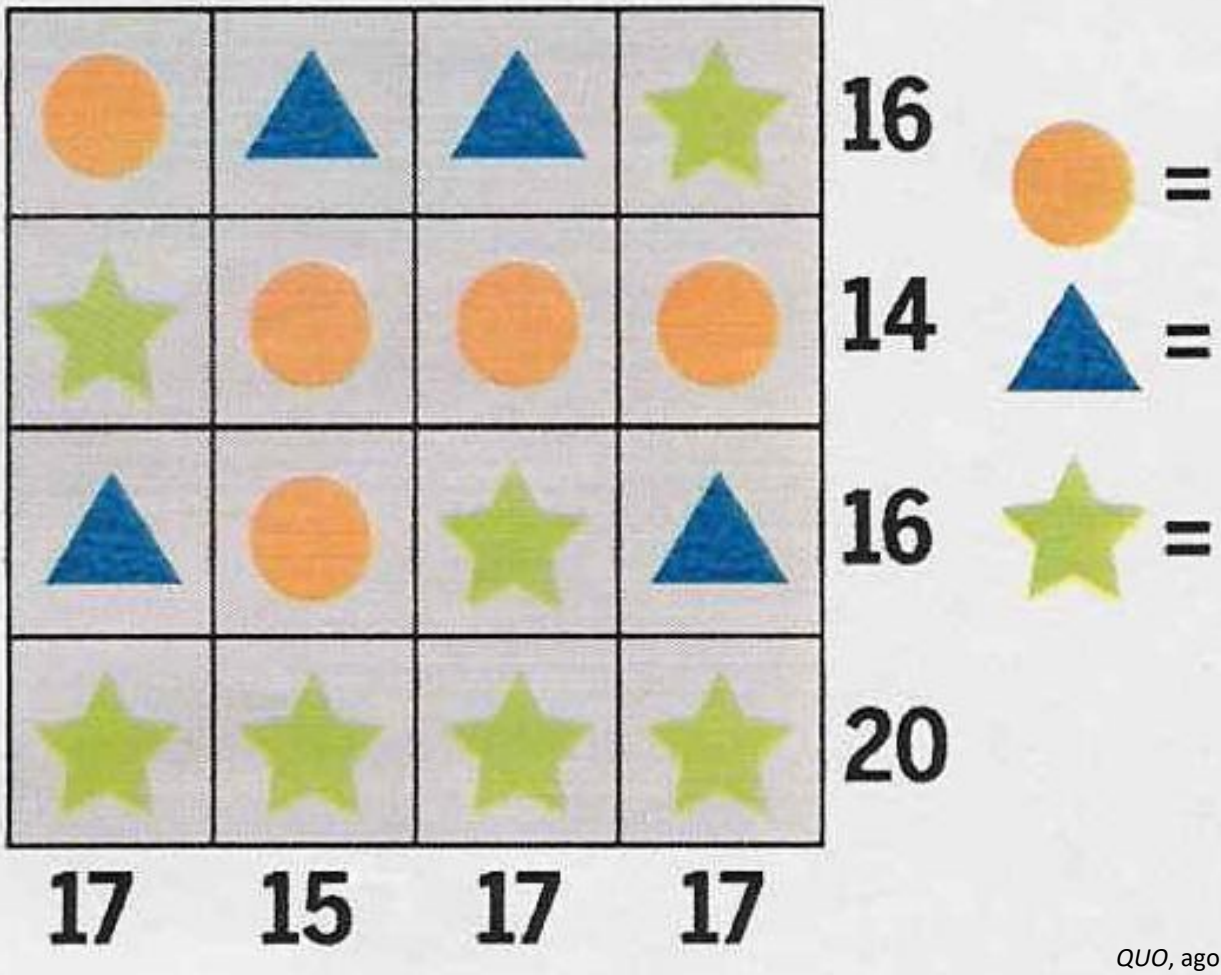

QUO, agosto de 2015